ARKUSZ ZAWIERA INFORMACJE PRAWNIE CHRONIONE DO MOMENTU ROZPOCZĘCIA EGZAMINU!

Miejsce na naklejkę

MMA-R1_1P-091

PRÓBNY EGZAMIN MATURALNY Z MATEMATYKI

POZIOM ROZSZERZONY

STYCZEŃ ROK 2009

Czas pracy 180 minut

Instrukcja dla zdającego

1. Sprawdź, czy arkusz egzaminacyjny zawiera 18 stron (zadania 1 – 11). Ewentualny brak zgłoś przewodniczącemu zespołu nadzorującego egzamin.
2. Rozwiązania zadań i odpowiedzi zamieść w miejscu na to przeznaczonym.
3. W rozwiązaniach zadań przedstaw tok rozumowania prowadzący do ostatecznego wyniku.
4. Pisz czytelnie. Używaj długopisu/pióra tylko z czarnym tuszem/atramentem.
5. Nie używaj korektora, a błędne zapisy przekreśl.
6. Pamiętaj, że zapisy w brudnopisie nie podlegają ocenie.
7. Obok każdego zadania podana jest maksymalna liczba punktów, którą możesz uzyskać za jego poprawne rozwiązanie.
8. Możesz korzystać z zestawu wzorów matematycznych, cyrkla i linijki oraz kalkulatora.

Życzymy powodzenia!

Za rozwiązanie wszystkich zadań można otrzymać łącznie **50 punktów**

Wypełnia zdający przed rozpoczęciem pracy

PESEL ZDAJĄCEGO

KOD ZDAJĄCEGO

Zadanie 1.

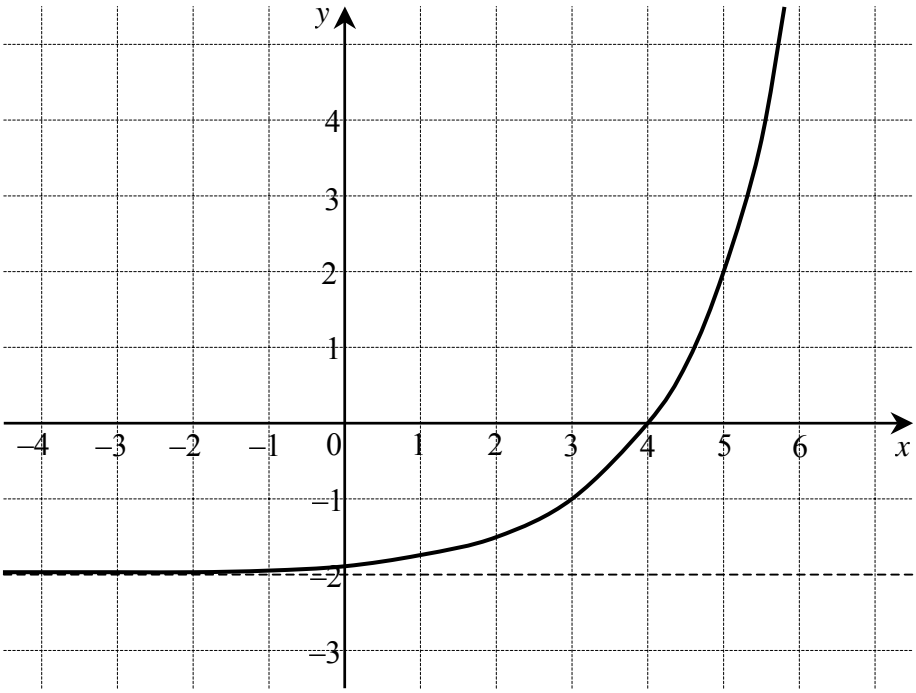

(*3 pkt*)

Na rysunku narysowano fragment wykresu funkcji $f(x) = 2^{x-3} - b$ określonej dla $x \in R$.

a) Podaj wartość *b*.

b) Naszkicuj wykres funkcji $g(x) = |f(x)|$.

c) Podaj wszystkie wartości parametru *p*, dla których równanie $g(x) = p$ ma dokładnie jedno rozwiązanie.

Zadanie 2. (*4 pkt*)

Rozwiąż nierówność $|x+3|+|3x+9|<|x+5|$.

Zadanie 3. (*5 pkt*)

Jeden z końców odcinka leży na paraboli o równaniu $y = x^2$, a drugi na prostej o równaniu $y = 2x - 6$. Wykaż, że długość tego odcinka jest nie mniejsza od $\sqrt{5}$. Sporządź odpowiedni rysunek.

Zadanie 4. (*4 pkt*)

Oblicz prawdopodobieństwo $P\left(A' \cap B'\right)$, jeśli $P\left(A'\right)=\frac{1}{3}$, $P\left(B'\right)=\frac{1}{4}$ i $P\left(A \cap B\right)=\frac{1}{2}$.

Zadanie 5.

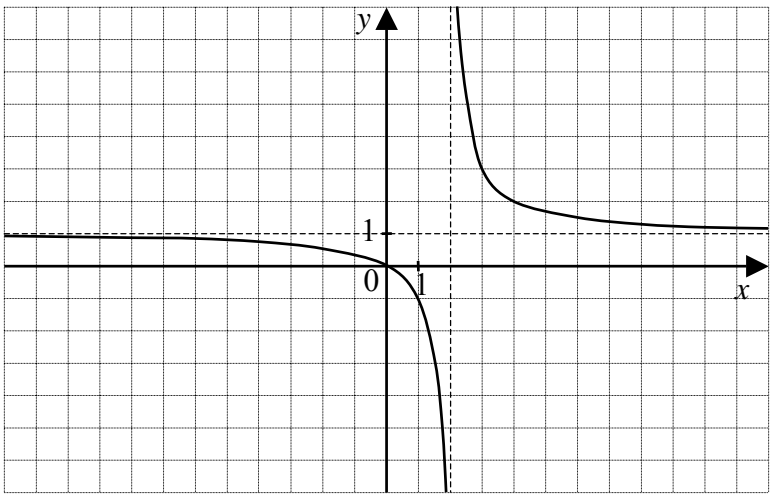

(*3 pkt*)

Na rysunku przedstawiono fragment wykresu funkcji h otrzymanego przez przesunięcie o wektor $[2, 1]$ wykresu funkcji f określonej wzorem $f(x) = \frac{a}{x}$ dla $x \in R$ i $x \neq 0$.

Wyznacz wzór funkcji h, a następnie sprawdź, czy punkt $M = \left(\sqrt{3}, -2\sqrt{3} - 3\right)$ należy do jej wykresu.

Zadanie 6. (*4 pkt*)

Porównaj liczby a^b oraz b^a, gdzie $a = \left[\left(2-\sqrt{3}\right)^{\frac{1}{2}} + \left(2+\sqrt{3}\right)^{\frac{1}{2}}\right]^2$, $b = \dfrac{81^{-1}\cdot\sqrt{3}}{27^{-2}\cdot\sqrt[4]{9}}$.

Zadanie 7. (*6 pkt*)

Dane jest równanie $(x+3)\cdot\left[x^2+(p+4)x+(p+1)^2\right]=0$ z niewiadomą x.

a) Rozwiąż to równanie dla $p=1$.

b) Wyznacz wszystkie wartości parametru p, dla których równanie to ma tylko jedno rozwiązanie.

Zadanie 8.

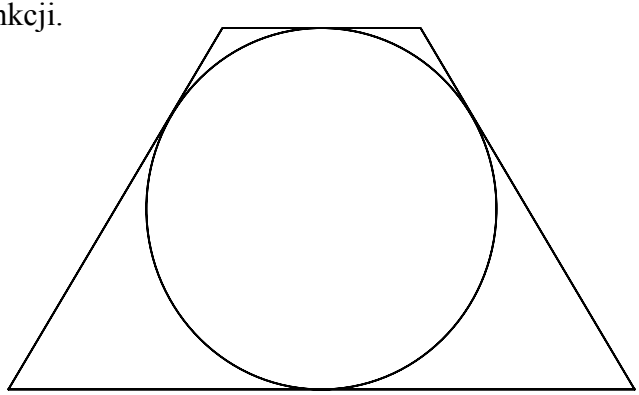

(*6 pkt*)

Trapez równoramienny jest opisany na okręgu. Suma długości krótszej podstawy i ramienia trapezu jest równa 30. Wyraź pole tego trapezu jako funkcję długości jego ramienia. Wyznacz dziedzinę tej funkcji.

Zadanie 9. (*7 pkt*)

Środek okręgu przechodzącego przez punkty $A=(1,\ 4)$ i $B=(-6,\ 3)$ leży na osi Ox.

a) Wyznacz równanie tego okręgu.

b) Wyznacz równanie prostej prostopadłej do prostej AB i oddalonej od początku układu współrzędnych o $\sqrt{2}$.

Zadanie 10. (*4 pkt*)

Sinusy kątów ostrych trójkąta prostokątnego oraz liczba 1 tworzą ciąg geometryczny. Oblicz sinus najmniejszego kąta tego trójkąta.

Zadanie 11.

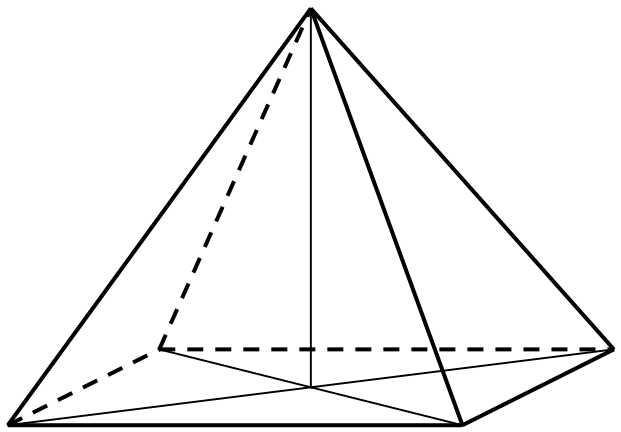

(*4 pkt*)

Dany jest ostrosłup prawidłowy czworokątny, w którym wszystkie krawędzie mają równą długość. Zaznacz na rysunku kąt utworzony przez dwie sąsiednie ściany boczne tego ostrosłupa i oblicz kosinus tego kąta.

BRUDNOPIS